ЗАДАНИЕ № 14.

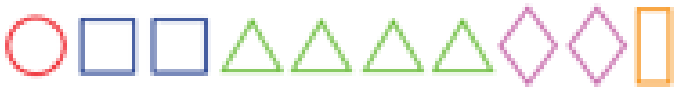

Посчитай фигуры

ЗАДАНИЕ № 17.

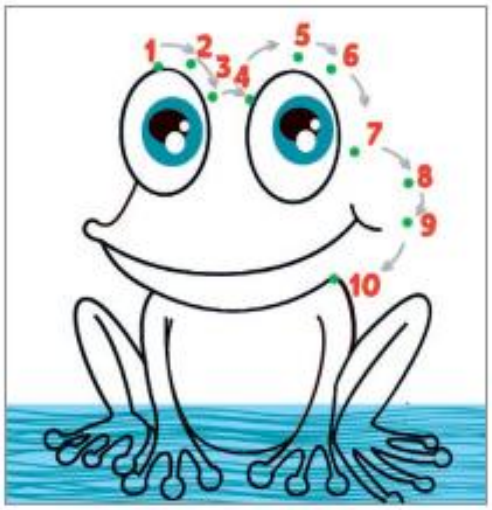

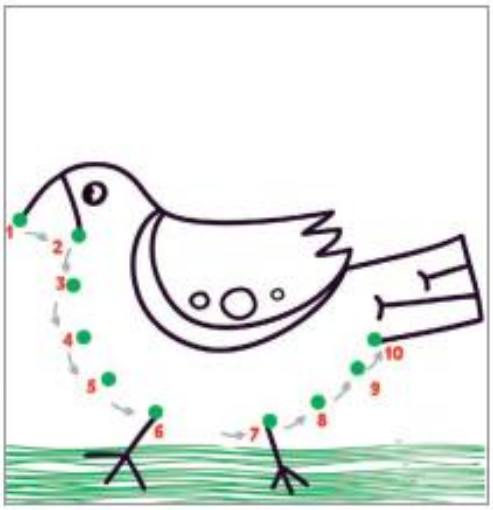

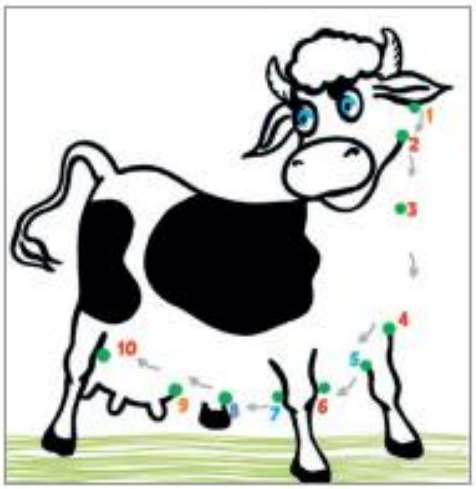

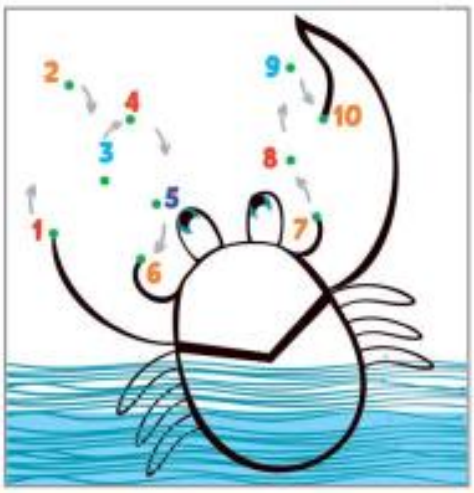

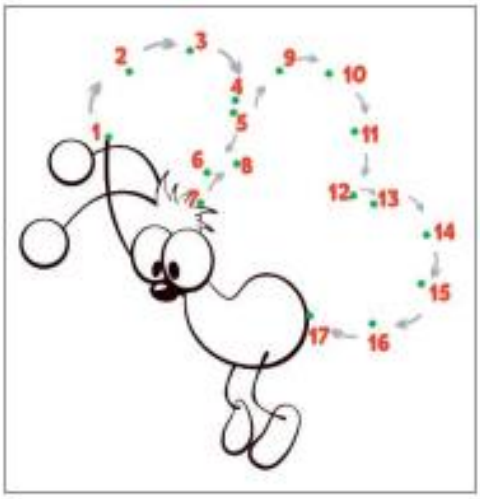

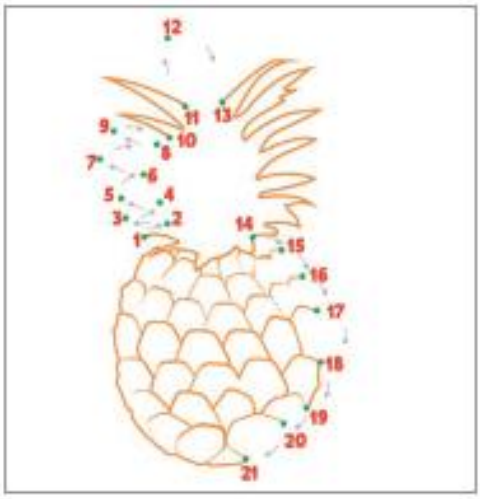

Соедини по точкам

ЗАДАНИЕ № 18.

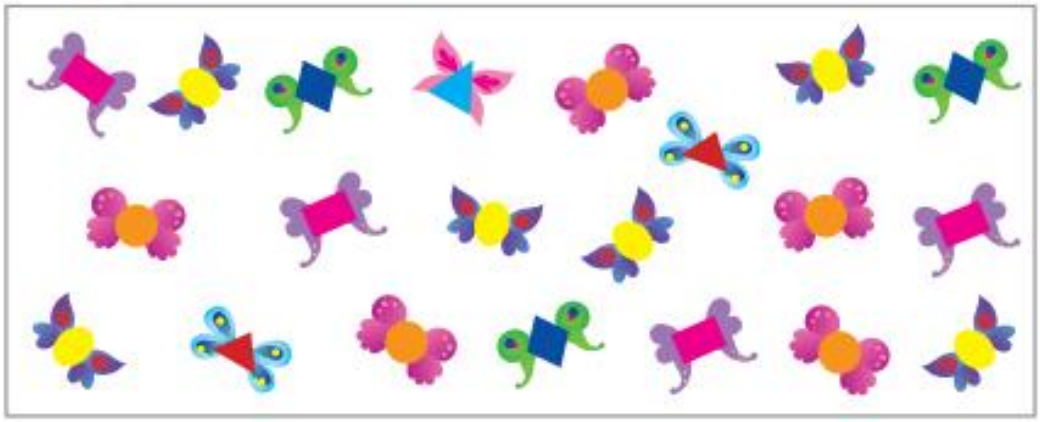

Посчитай фигуры

ЗАДАНИЕ № 19
Посчитай углы и напиши цифру

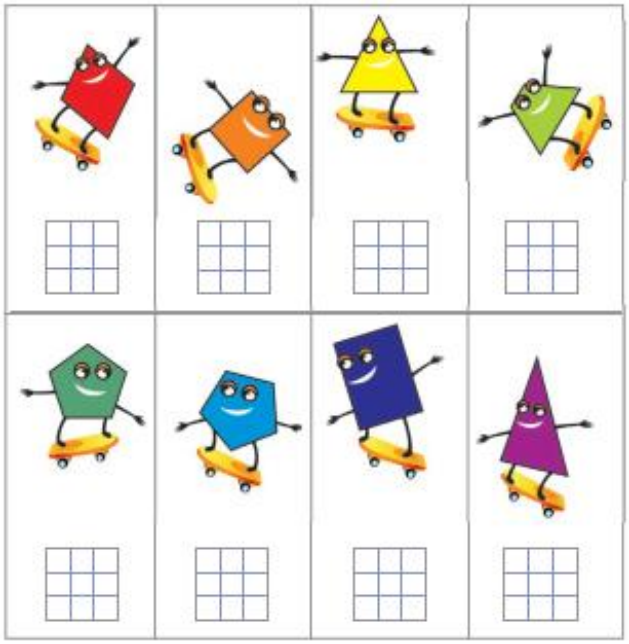

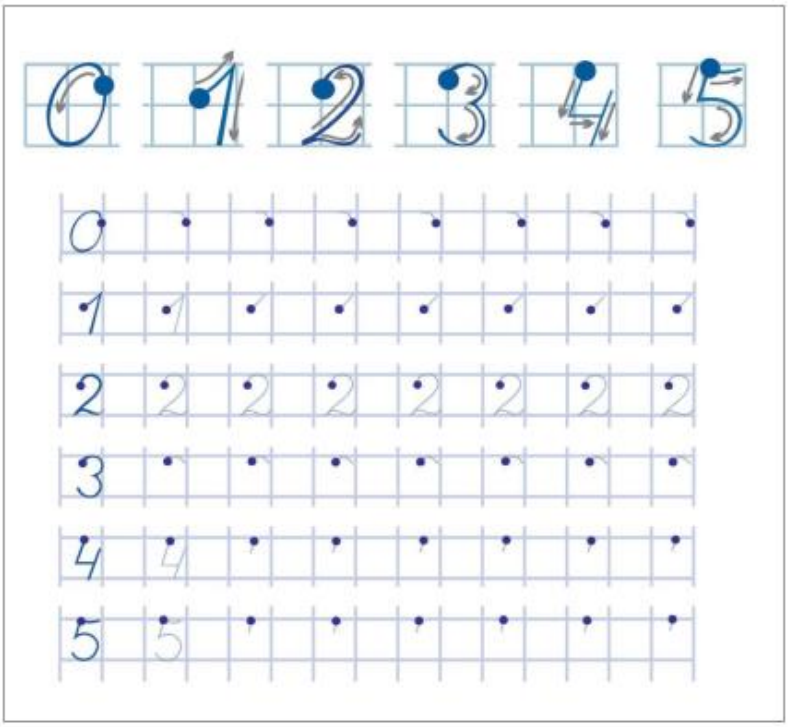

ЗАДАНИЕ № 20.

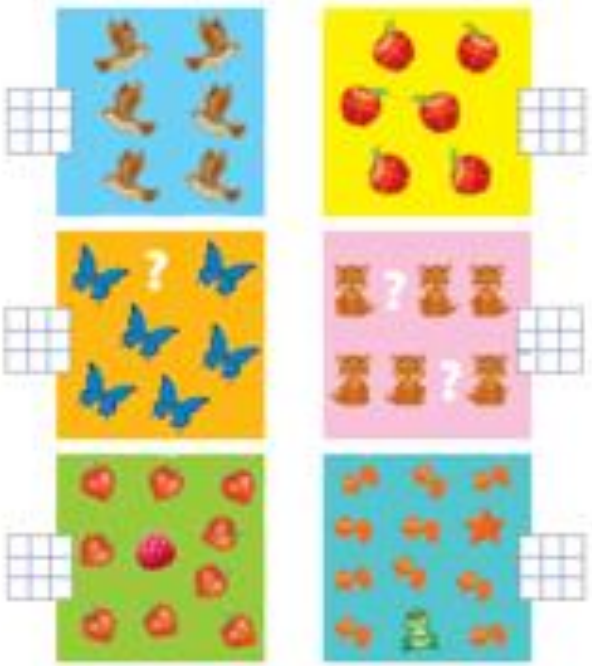

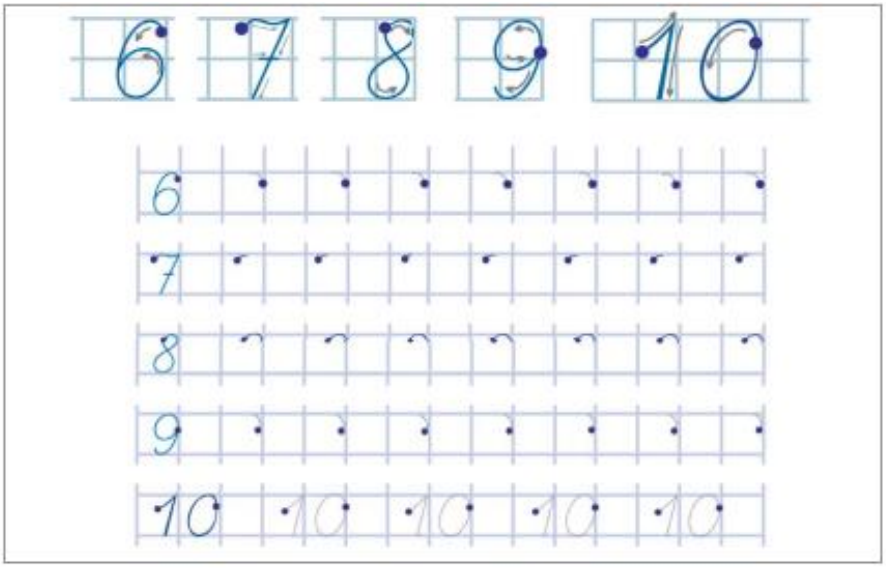

Математическое лото

0

1

2

3

4

5

6

7

8

9

10

ЗАДАНИЕ № 21.

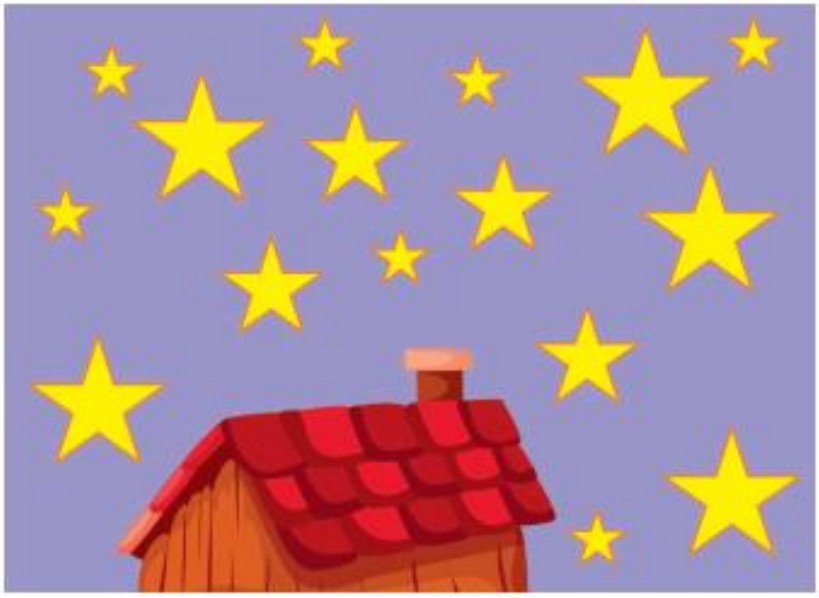

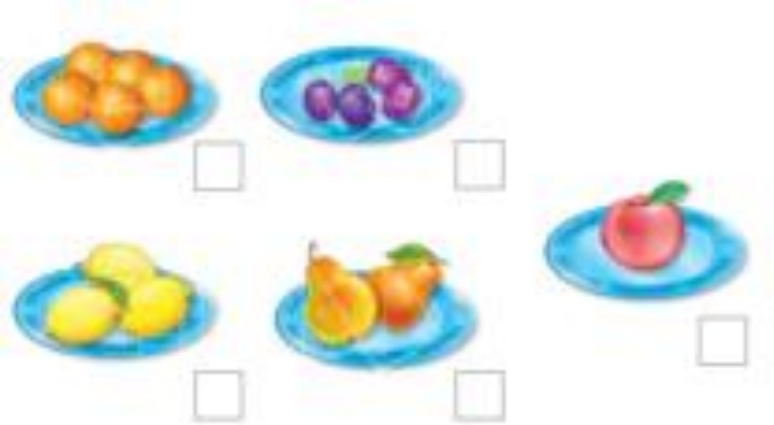

Раздели на группы

ЗАДАНИЕ № 22

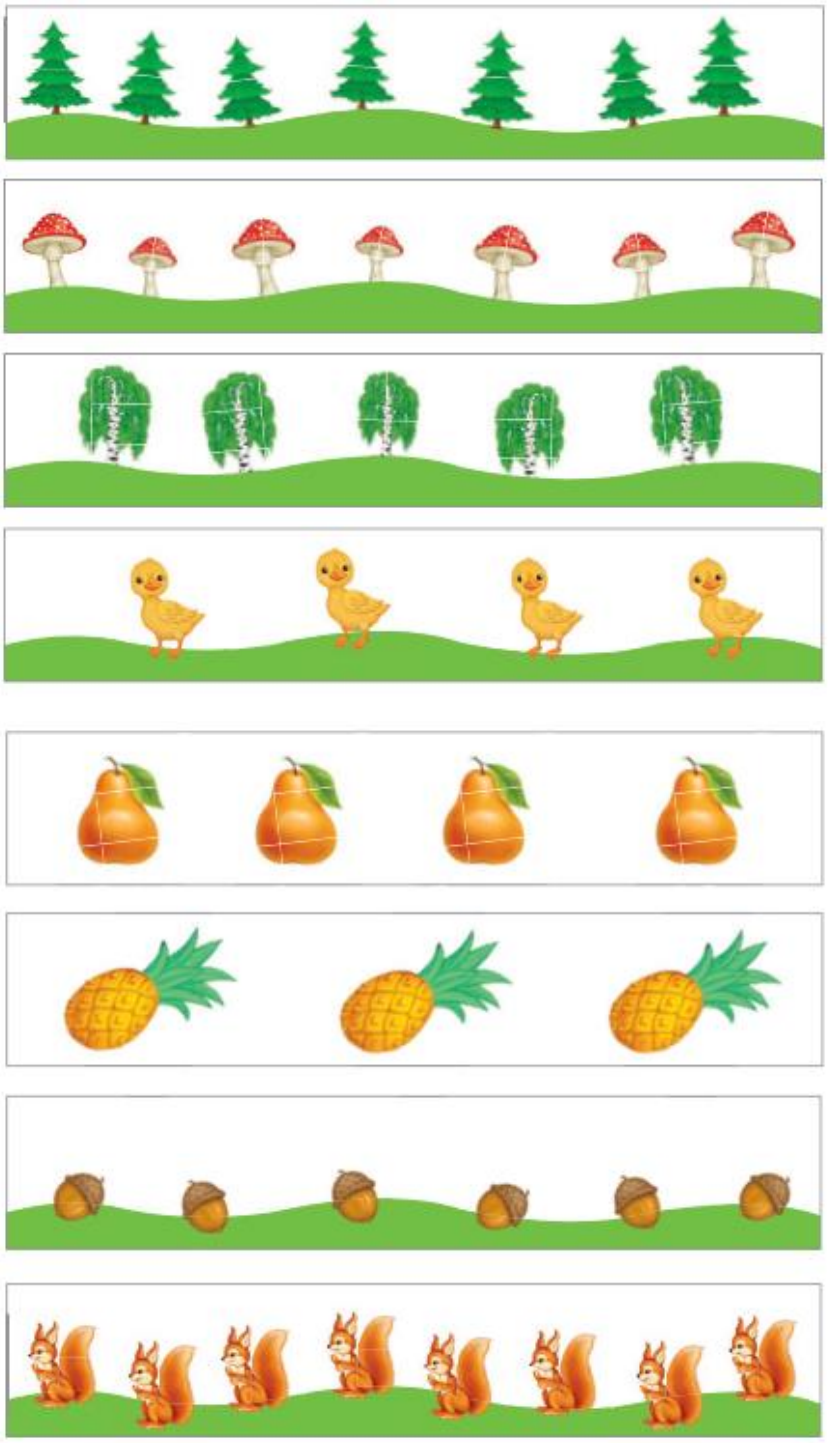

Больше, меньше, столько же

ЗАДАНИЕ № 24.

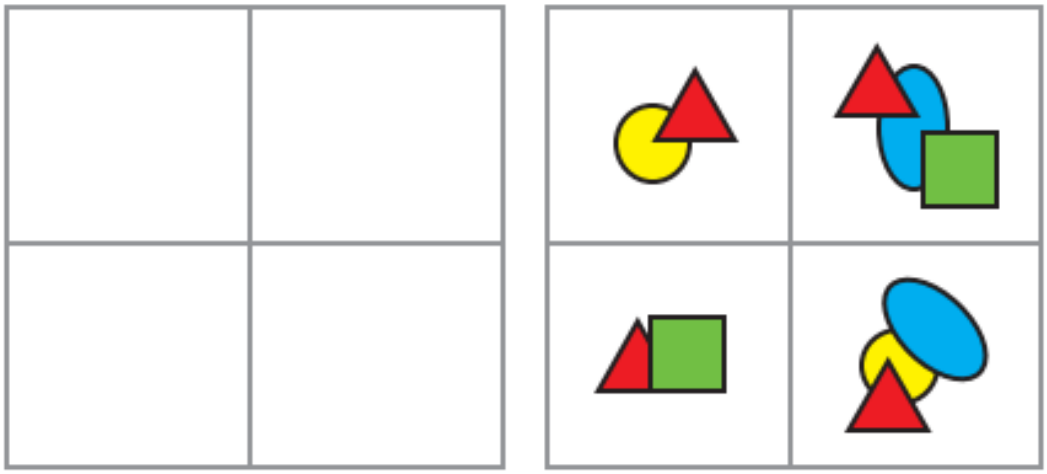

Расположение фигур